Pobrano ze strony www.sqlmedia.pl

***ARKUSZ ZAWIERA INFORMACJE PRAWNIE CHRONIONE DO MOMENTU ROZPOCZĘCIA EGZAMINU!***

**Miejsce na naklejkę**

**MMA-R1_1P-082**

# EGZAMIN MATURALNY Z MATEMATYKI

## POZIOM ROZSZERZONY

**Czas pracy 180 minut**

**MAJ ROK 2008**

**Instrukcja dla zdającego**

1. Sprawdź, czy arkusz egzaminacyjny zawiera 18 stron (zadania 1 – 12). Ewentualny brak zgłoś przewodniczącemu zespołu nadzorującego egzamin.
2. Rozwiązania zadań i odpowiedzi zamieść w miejscu na to przeznaczonym.
3. W rozwiązaniach zadań przedstaw tok rozumowania prowadzący do ostatecznego wyniku.
4. Pisz czytelnie. Używaj długopisu/pióra tylko z czarnym tuszem/atramentem.
5. Nie używaj korektora, a błędne zapisy przekreśl.
6. Pamiętaj, że zapisy w brudnopisie nie podlegają ocenie.
7. Obok każdego zadania podana jest maksymalna liczba punktów, którą możesz uzyskać za jego poprawne rozwiązanie.
8. Możesz korzystać z zestawu wzorów matematycznych, cyrkla i linijki oraz kalkulatora.
9. Na karcie odpowiedzi wpisz swoją datę urodzenia i PESEL. Nie wpisuj żadnych znaków w części przeznaczonej dla egzaminatora.

***Życzymy powodzenia!***

Za rozwiązanie wszystkich zadań można otrzymać łącznie **50 punktów**

**Wypełnia zdający przed rozpoczęciem pracy**

| | | | | | | | | | | |
|---|---|---|---|---|---|---|---|---|---|---|
| | | | | | | | | | | |

**PESEL ZDAJĄCEGO**

| | | |
|---|---|---|
| | | |

**KOD ZDAJĄCEGO**

Pobrano ze strony www.sqlmedia.pl


## Zadanie 1.

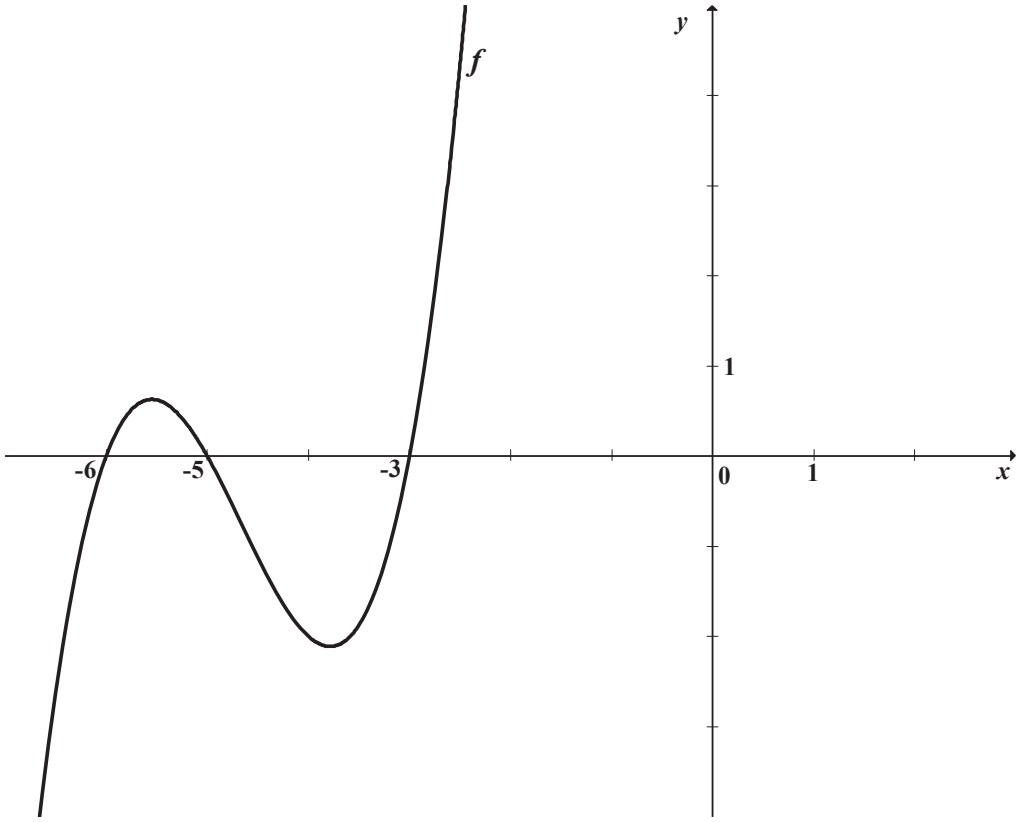

(*4 pkt*)

Wielomian $f$, którego fragment wykresu przedstawiono na poniższym rysunku spełnia warunek $f(0)=90$. Wielomian $g$ dany jest wzorem $g(x)=x^3-14x^2+63x-90$. Wykaż, że $g(x)=-f(-x)$ dla $x\in R$.

Pobrano ze strony www.sqlmedia.pl



| Wypełnia egzaminator! | Nr zadania | 1.1 | 1.2 | 1.3 | 1.4 |
|---|---|---|---|---|---|
| | Maks. liczba pkt | 1 | 1 | 1 | 1 |
| | Uzyskana liczba pkt | | | | |

Pobrano ze strony www.sqlmedia.pl


**Zadanie 2.** ***(4 pkt)***

Rozwiąż nierówność $|x-2|+|3x-6|<|x|$.

| Wypełnia egzaminator! | Nr zadania | 2.1 | 2.2 | 2.3 | 2.4 |
|---|---|---|---|---|---|
| | Maks. liczba pkt | 1 | 1 | 1 | 1 |
| | Uzyskana liczba pkt | | | | |

Pobrano ze strony www.sqlmedia.pl



## Zadanie 3. *(5 pkt)*

Liczby $x_1 = 5 + \sqrt{23}$ i $x_2 = 5 - \sqrt{23}$ są rozwiązaniami równania $x^2 - \left(p^2 + q^2\right)x + \left(p + q\right) = 0$ z niewiadomą $x$. Oblicz wartości $p$ i $q$.

| Wypełnia egzaminator! | Nr zadania | 3.1 | 3.2 | 3.3 | 3.4 | 3.5 |
|---|---|---|---|---|---|---|
| | Maks. liczba pkt | 1 | 1 | 1 | 1 | 1 |
| | Uzyskana liczba pkt | | | | | |

Pobrano ze strony www.sqlmedia.pl


## Zadanie 4. *(4 pkt)*

Rozwiąż równanie $4\cos^2 x = 4\sin x + 1$ w przedziale $\langle 0, 2\pi \rangle$.

| Wypełnia egzaminator! | Nr zadania | 4.1 | 4.2 | 4.3 | 4.4 |
|---|---|---|---|---|---|
| | Maks. liczba pkt | 1 | 1 | 1 | 1 |
| | Uzyskana liczba pkt | | | | |

Pobrano ze strony www.sqlmedia.pl



## Zadanie 5. *(5 pkt)*

Dane jest równanie $\left|\frac{2}{x}+3\right| = p$ z niewiadomą $x$. Wyznacz liczbę rozwiązań tego równania w zależności od parametru $p$.

| Wypełnia egzaminator! | Nr zadania | 5.1 | 5.2 | 5.3 | 5.4 | 5.5 |
|---|---|---|---|---|---|---|
| | Maks. liczba pkt | 1 | 1 | 1 | 1 | 1 |
| | Uzyskana liczba pkt | | | | | |

Pobrano ze strony www.sqlmedia.pl


## Zadanie 6. *(3 pkt)*

Udowodnij, że jeżeli ciąg $(a, b, c)$ jest jednocześnie arytmetyczny i geometryczny, to $a = b = c$.

| Wypełnia egzaminator! | Nr zadania | 6.1 | 6.2 | 6.3 |
|---|---|---|---|---|
| | Maks. liczba pkt | 1 | 1 | 1 |
| | Uzyskana liczba pkt | | | |

Pobrano ze strony www.sqlmedia.pl



## Zadanie 7. *(4 pkt)*

Uzasadnij, że każdy punkt paraboli o równaniu $y = \frac{1}{4}x^2 + 1$ jest równoodległy od osi $Ox$ i od punktu $F = (0, 2)$.

| Wypełnia egzaminator! | Nr zadania | 7.1 | 7.2 | 7.3 | 7.4 |
|---|---|---|---|---|---|
| | Maks. liczba pkt | 1 | 1 | 1 | 1 |
| | Uzyskana liczba pkt | | | | |

Pobrano ze strony www.sqlmedia.pl


## Zadanie 8. *(4 pkt)*

Wyznacz współrzędne środka jednokładności, w której obrazem okręgu o równaniu $(x-16)^2+y^2=4$ jest okrąg o równaniu $(x-6)^2+(y-4)^2=16$, a skala tej jednokładności jest liczbą ujemną.

Pobrano ze strony www.sqlmedia.pl



| Wypełnia egzaminator! | Nr zadania | 8.1 | 8.2 | 8.3 | 8.4 |
|---|---|---|---|---|---|
| | Maks. liczba pkt | 1 | 1 | 1 | 1 |
| | Uzyskana liczba pkt | | | | |

Pobrano ze strony www.sqlmedia.pl


## Zadanie 9. *(4 pkt)*

Wyznacz dziedzinę i najmniejszą wartość funkcji $f(x) = \log_{\frac{\sqrt{2}}{2}}\left(8x - x^2\right)$.

| Wypełnia egzaminator! | Nr zadania | 9.1 | 9.2 | 9.3 | 9.4 |
|---|---|---|---|---|---|
| | Maks. liczba pkt | 1 | 1 | 1 | 1 |
| | Uzyskana liczba pkt | | | | |

Pobrano ze strony www.sqlmedia.pl



## Zadanie 10. *(4 pkt)*

Z pewnej grupy osób, w której jest dwa razy więcej mężczyzn niż kobiet, wybrano losowo dwuosobową delegację. Prawdopodobieństwo tego, że w delegacji znajdą się tylko kobiety jest równe 0,1. Oblicz, ile kobiet i ilu mężczyzn jest w tej grupie.

| Wypełnia egzaminator! | Nr zadania | 10.1 | 10.2 | 10.3 | 10.4 |
|---|---|---|---|---|---|
| | Maks. liczba pkt | 1 | 1 | 1 | 1 |
| | Uzyskana liczba pkt | | | | |

Pobrano ze strony www.sqlmedia.pl


## Zadanie 11. *(5 pkt)*

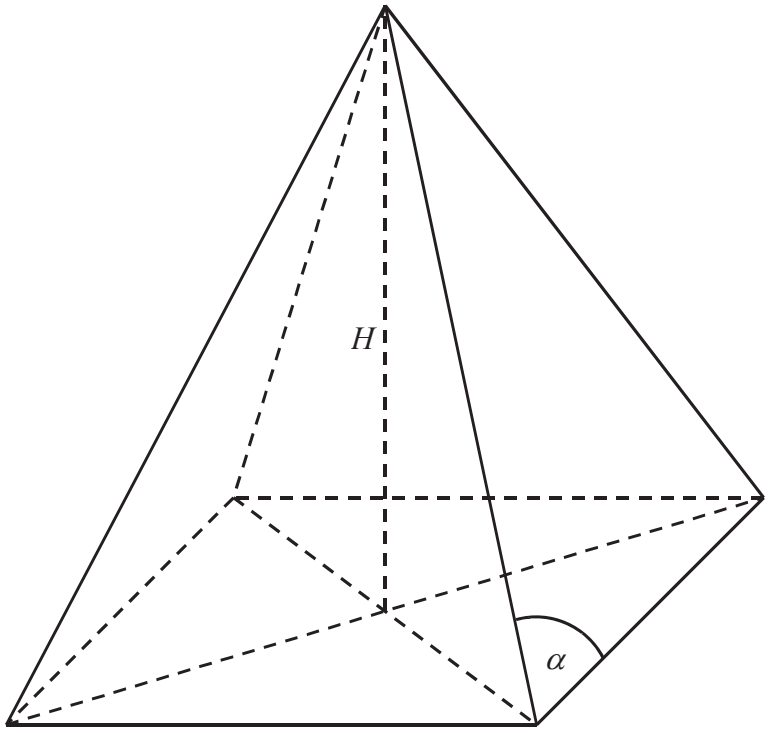

W ostrosłupie prawidłowym czworokątnym dane są: $H$ – wysokość ostrosłupa oraz $\alpha$ – miara kąta utworzonego przez krawędź boczną i krawędź podstawy ($45^\circ < \alpha < 90^\circ$).

a) Wykaż, że objętość $V$ tego ostrosłupa jest równa $\frac{4}{3} \cdot \frac{H^3}{\mathrm{tg}^2\alpha - 1}$.

b) Oblicz miarę kąta $\alpha$, dla której objętość $V$ danego ostrosłupa jest równa $\frac{2}{9}H^3$. Wynik podaj w zaokrągleniu do całkowitej liczby stopni.

Pobrano ze strony www.sqlmedia.pl



| Wypełnia egzaminator! | Nr zadania | 11.1 | 11.2 | 11.3 | 11.4 | 11.5 |
|---|---|---|---|---|---|---|
| | Maks. liczba pkt | 1 | 1 | 1 | 1 | 1 |
| | Uzyskana liczba pkt | | | | | |

Pobrano ze strony www.sqlmedia.pl


## Zadanie 12. *(4 pkt)*

W trójkącie prostokątnym $ABC$ przyprostokątne mają długości: $|BC| = 9$, $|CA| = 12$. Na boku $AB$ wybrano punkt $D$ tak, że odcinki $BC$ i $CD$ mają równe długości. Oblicz długość odcinka $AD$.

Pobrano ze strony www.sqlmedia.pl



| Wypełnia egzaminator! | Nr zadania | 12.1 | 12.2 | 12.3 | 12.4 |
|---|---|---|---|---|---|
| | Maks. liczba pkt | 1 | 1 | 1 | 1 |
| | Uzyskana liczba pkt | | | | |

Pobrano ze strony www.sqlmedia.pl


# BRUDNOPIS