Miejsce na identyfikację szkoły

ARKUSZ PRÓBNEJ MATURY Z OPERONEM MATEMATYKA

POZIOM ROZSZERZONY

Czas pracy: 180 minut

LISTOPAD 2012

Instrukcja dla zdającego

1. Sprawdź, czy arkusz egzaminacyjny zawiera 13 stron (zadania 1.–11.). Ewentualny brak zgłoś przewodniczącemu zespołu nadzorującego egzamin.
2. Rozwiązania zadań i odpowiedzi zapisz w miejscu na to przeznaczonym.
3. W rozwiązaniach zadań rachunkowych przedstaw tok rozumowania prowadzący do ostatecznego wyniku.
4. Pisz czytelnie. Używaj długopisu/pióra tylko z czarnym tuszem/atramentem.
5. Nie używaj korektora, a błędne zapisy wyraźnie przekreśl.
6. Zapisy w brudnopisie nie będą oceniane.
7. Obok numeru każdego zadania podana jest maksymalna liczba punktów możliwych do uzyskania.
8. Możesz korzystać z zestawu wzorów matematycznych, cyrkla i linijki oraz kalkulatora.

Życzymy powodzenia!

Za rozwiązanie wszystkich zadań można otrzymać łącznie **50 punktów**.

Wpisuje zdający przed rozpoczęciem pracy

PESEL ZDAJĄCEGO

KOD ZDAJĄCEGO

Arkusz opracowany przez Wydawnictwo Pedagogiczne OPERON.
Kopiowanie w całości lub we fragmentach bez zgody wydawcy zabronione. Wydawca zezwala na kopiowanie zadań przez dyrektorów szkół biorących udział w programie Próbna Matura z OPERONEM.

Zadanie 1. (*4 pkt*)

Rozwiąż równanie $\sin\left(x+\frac{\pi}{3}\right)\sin\left(x-\frac{\pi}{3}\right)=-\frac{1}{2}$ w przedziale $\langle 0, 2\pi\rangle$.

Odpowiedź: .....

Zadanie 2. (*5 pkt*)

Dany jest wielomian $W(x) = 2x^3 + nx^2 + mx + 8$. Wyznacz liczby m i n, jeśli wiadomo, że reszta z dzielenia wielomianu W przez dwumian $(x+2)$ jest równa 4 i jednym z pierwiastków jest liczba (-1). Wykaż, że ten wielomian ma dwa różne pierwiastki.

Odpowiedź: .....

Zadanie 3. (*4 pkt*)

Dana jest funkcja $f(x)=\left|\log_2|x|\right|$. Naszkicuj wykres funkcji f, a następnie napisz wzór funkcji $y=g(m)$, która każdej wartości parametru m przyporządkowuje liczbę rozwiązań równania $f(x)=m$. Naszkicuj wykres funkcji g.

Odpowiedź: .....

Zadanie 4. (*5 pkt*)

Suma trzech różnych liczb, tworzących ciąg geometryczny, jest równa 156. Liczby te są jednocześnie pierwszym, siódmym i dwudziestym piątym wyrazem pewnego ciągu arytmetycznego. Wyznacz te liczby.

Odpowiedź: .....

Zadanie 5. (*4 pkt*)

Z urny zawierającej 4 kule białe i 6 czarnych losujemy jedną. Po obejrzeniu koloru zwracamy ją do urny. Następnie wyciągamy 2 kule. Oblicz prawdopodobieństwo, że w ten sposób wylosujemy 3 kule jednego koloru.

Odpowiedź: .....

Zadanie 6. (*5 pkt*)

Dana jest funkcja kwadratowa $f(x)=(m+2)x^2+(3m-2)x+1$. Wyznacz w zależności od parametru m wzór funkcji $g(x)=\frac{1}{x_1}+\frac{1}{x_2}$, gdzie x_1, x_2 są różnymi miejscami zerowymi funkcji f. Podaj dziedzinę i zbiór wartości funkcji g.

Odpowiedź: .....

Zadanie 7. (*6 pkt*)

Dany jest ostrosłup prawidłowy czworokątny o wysokości $H = 8$ i krawędzi podstawy $a = 12$. Przez krawędź podstawy i środki rozłącznych z nią krawędzi bocznych poprowadzono płaszczyznę. Wykonaj odpowiedni rysunek i oblicz pole otrzymanego przekroju.

Odpowiedź: .....

Zadanie 8. (*4 pkt*)

Dane są zbiory punktów, określone nierównościami A: $x^2 - 6x + y^2 + 12y \leq 4$ i B: $3x + y - 3 \geq 0$.
Narysuj figurę $F = A \cap B$ i wyznacz jej pole.

Odpowiedź: .....

Zadanie 9. (*5 pkt*)

Na okręgu o promieniu r opisano trapez równoramienny o podstawach x i $4x$. Wykaż, że $r=x$.

Odpowiedź: .....

Zadanie 10. (*4 pkt*)

Dany jest okrąg o środku $S=(3,-4)$ i promieniu $r=5$. Okrąg ten przekształcono przez jednokładność o środku $O=(2,-1)$ i skali $k=-3$. Wyznacz równanie okręgu po tym przekształceniu.

Odpowiedź: .....

Zadanie 11. (*4 pkt*)

Rozwiąż układ równań $\begin{cases} y - |x-2| = 0 \\ x^2 - 4x + y^2 = -2. \end{cases}$

Odpowiedź: .....

BRUDNOPIS (*nie podlega ocenie*)